Úkol 7a

Porovnejte vzdálenost, ze které slyšíte zvuky bez použití megafonu a s jeho použitím.

	Předpoklad	Ověření
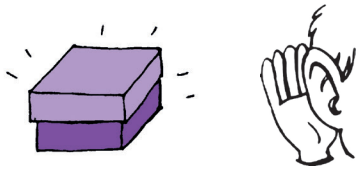		
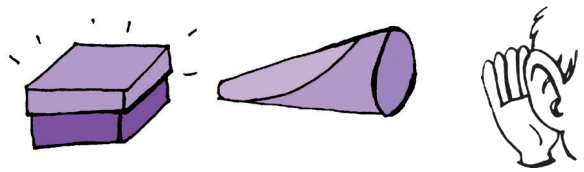		
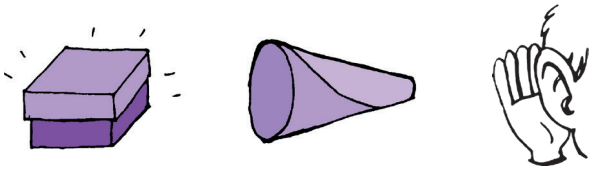		
Závěr ze zkoumání:		