Úkol 2a

Pod jakou střechou je v létě nejméně teplo? Závisí to na tom, jak šikmá je střecha?

Předpoklad		
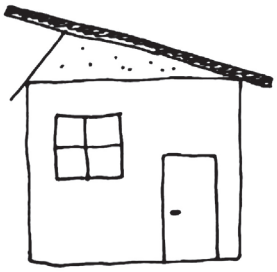	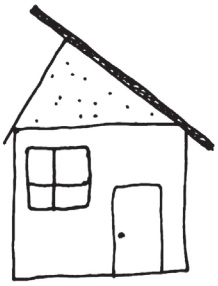	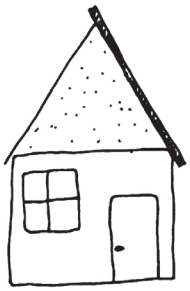
Zjištění (ověření předpokladu):		